1. ROČNÍK

Udělej jen to, co ráda zvládneš ♡

1) Poznáš písničky? Zazpívej si je.
2) Napiš jména not.
3) Za houslový klíč napiš, jestli je písnička v taktu celém C, nebo tříčtvrťovém $\frac{3}{4}$.
4) Pod každou pomlku napiš číslicí počet dob, které pomlka trvá.

1.

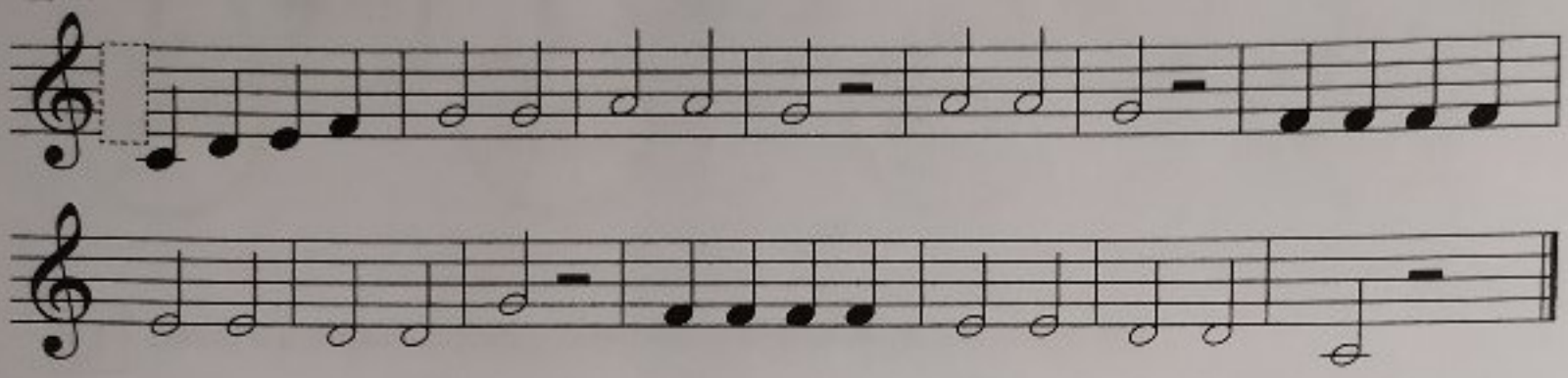

2.

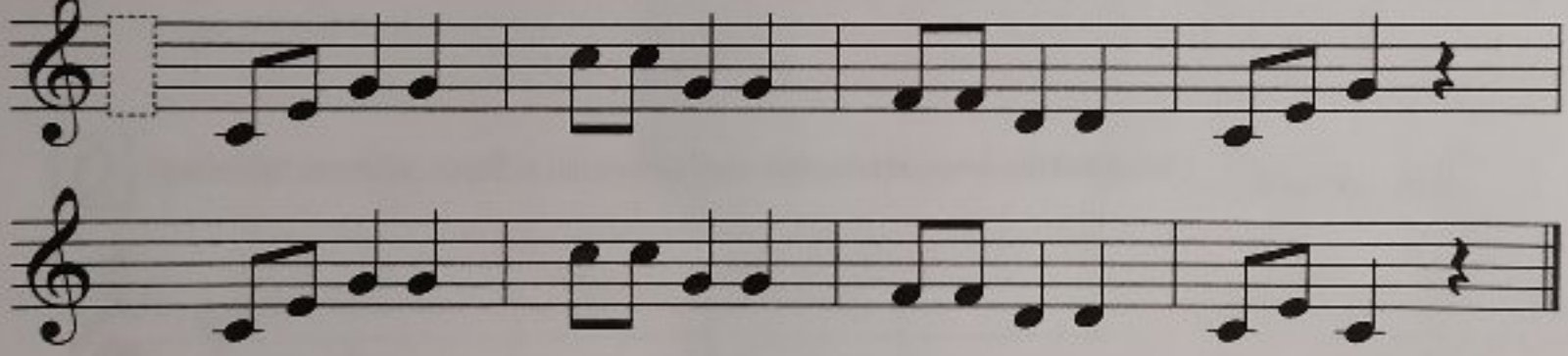

Doplň taktové čáry a správnou délku not. Poznáš písničku?

1.

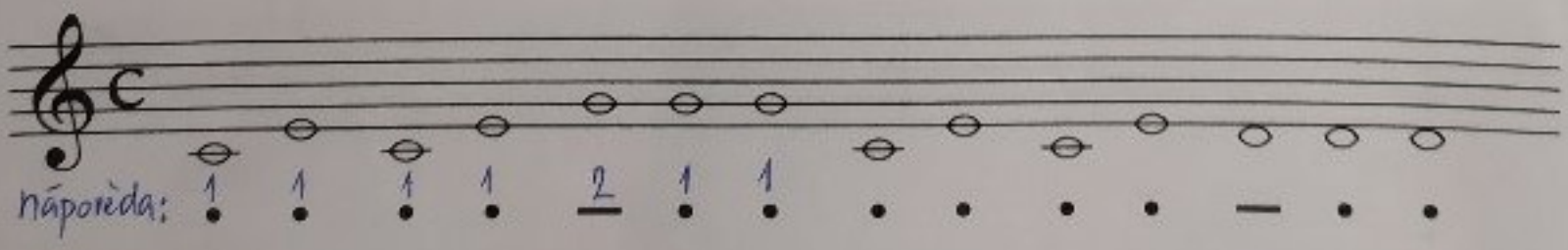

2.

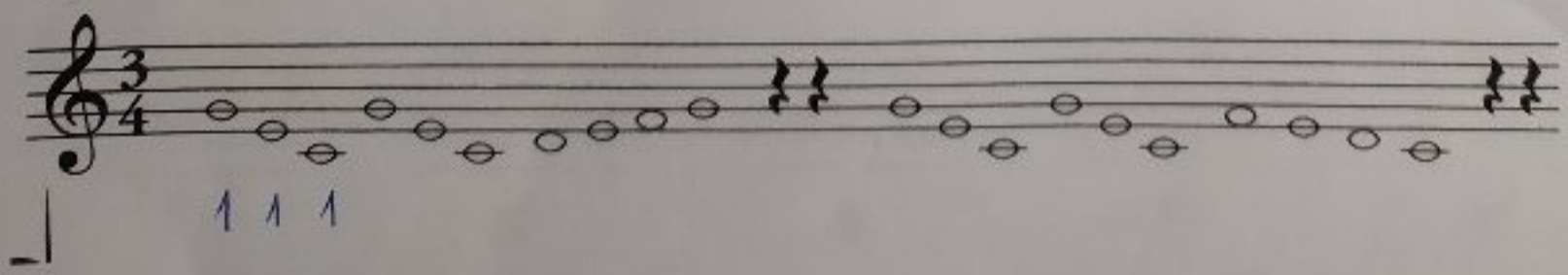